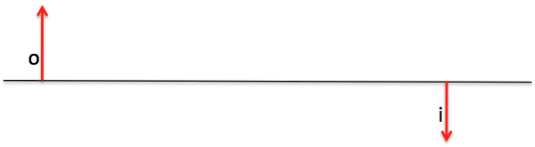

Lente - localizar o centro óptico e o foco

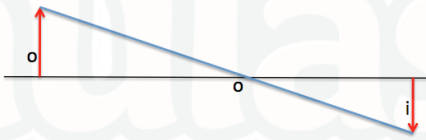

1 º passo:

2º passo:

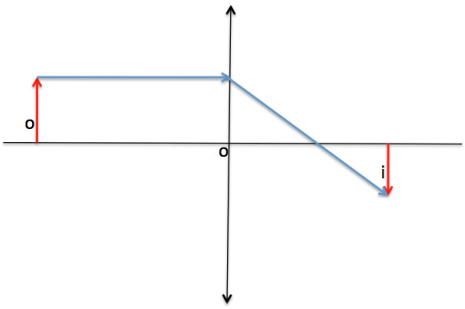

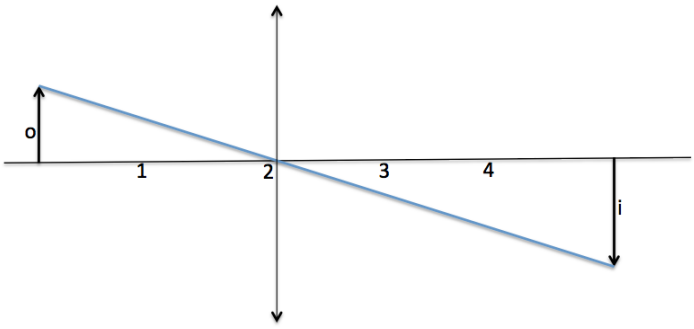

Exercício Resolvido

No esquema estão representados um objeto real O e sua imagem real I, conjugada por uma lente delgada. O centro óptico da lente coincide com a posição indicada pelo número:

a)1 b)2 c)3 d)4 e)5